MagKinder® ClickBlock Educational Premium Magnetic Toy!

НАБОР СМАРТ МАГКОДИНГ

АЛЬБОМ ИНСТРУКЦИЙ

ИЗУЧАЕМ ЦИФРЫ 2

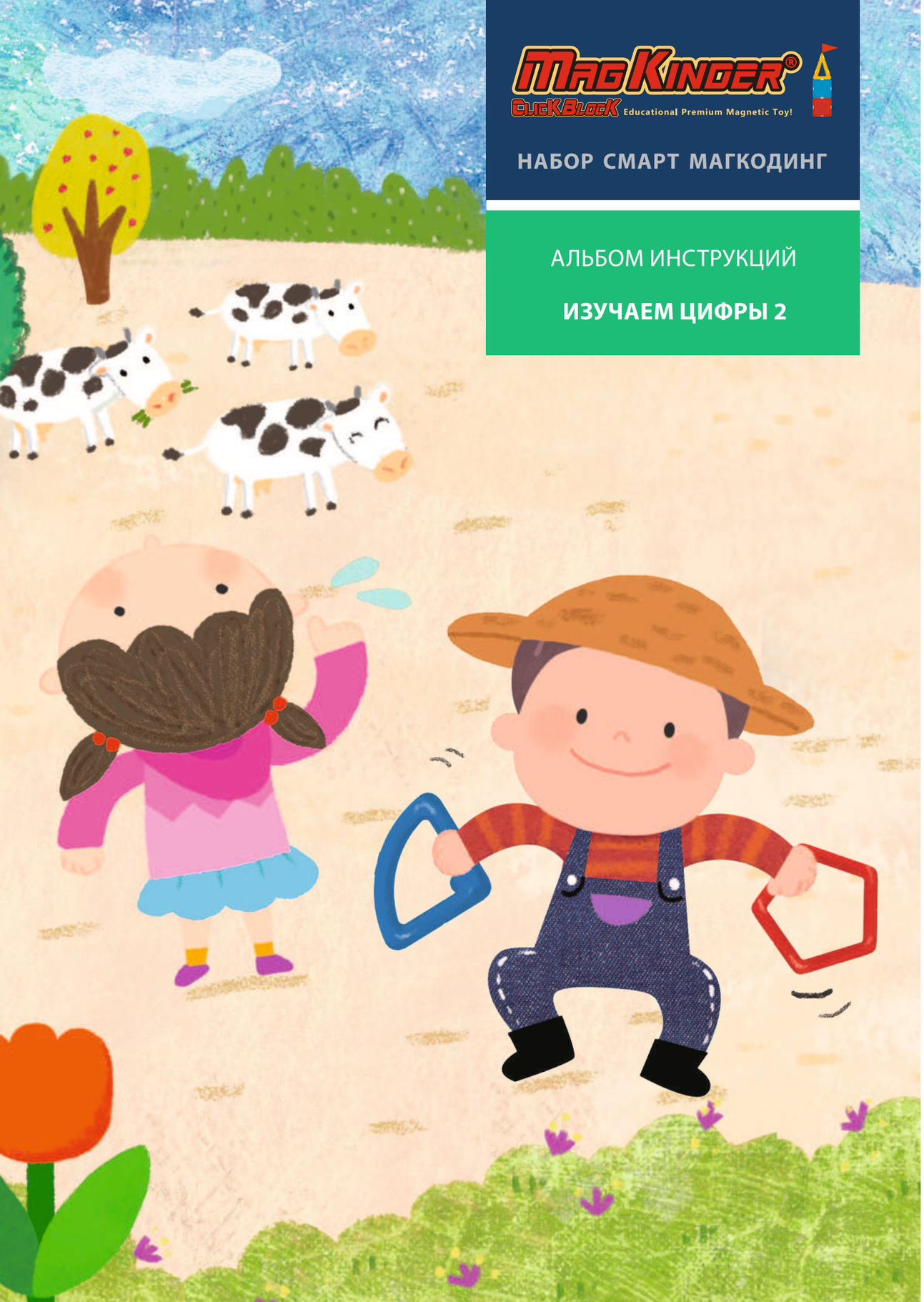

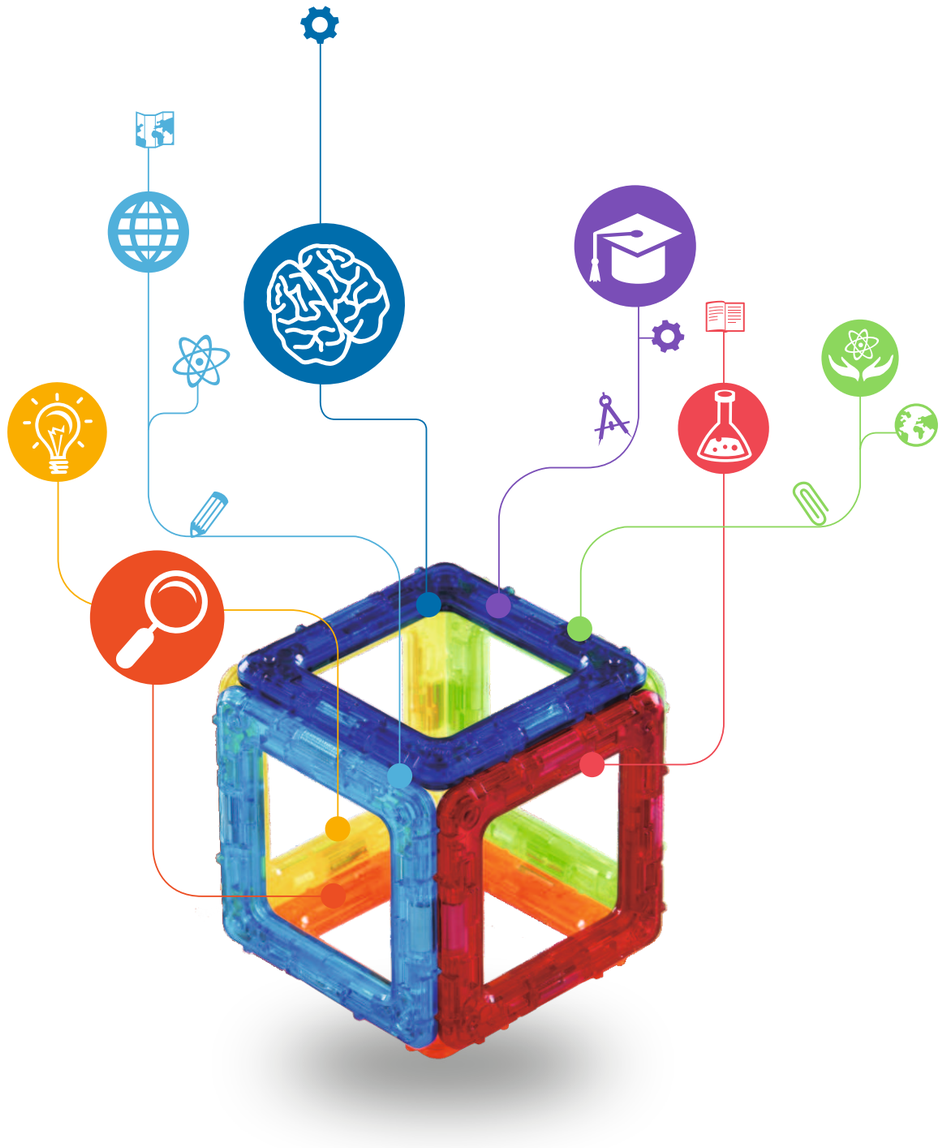

Набор СМАРТ Магкодинг представляет собой высококачественный образовательный комплект конструкторов для развития детей по пяти образовательным областям: социально-коммуникативное развитие, познавательное развитие, речевое развитие, художественно-эстетическое развитие и физическое развитие.

В набор входит три современных конструктора и робот, который представляет собой автоматическую машину, способную самостоятельно принимать и выполнять задачи на движение, в соответствии с заданной программой.

Основными элементами образовательного конструктора являются детали геометрических форм. Легкие и простые в использовании элементы позволяют детям легко воспринимать пространство и время. Конструктор способствует развитию у детей представлений о размере, форме, массе предметов; формирует первые математические представления о множестве, числе и счете.

В процессе занятий, при использовании набора СМАРТ Магкодинг, развивается умение классифицировать, обобщать, сравнивать, проводить анализ и синтез задач, что способствует формированию и развитию у детей алгоритмического мышления.

КТО ЗДЕСЬ САМЫЙ ДЛИННЫЙ?

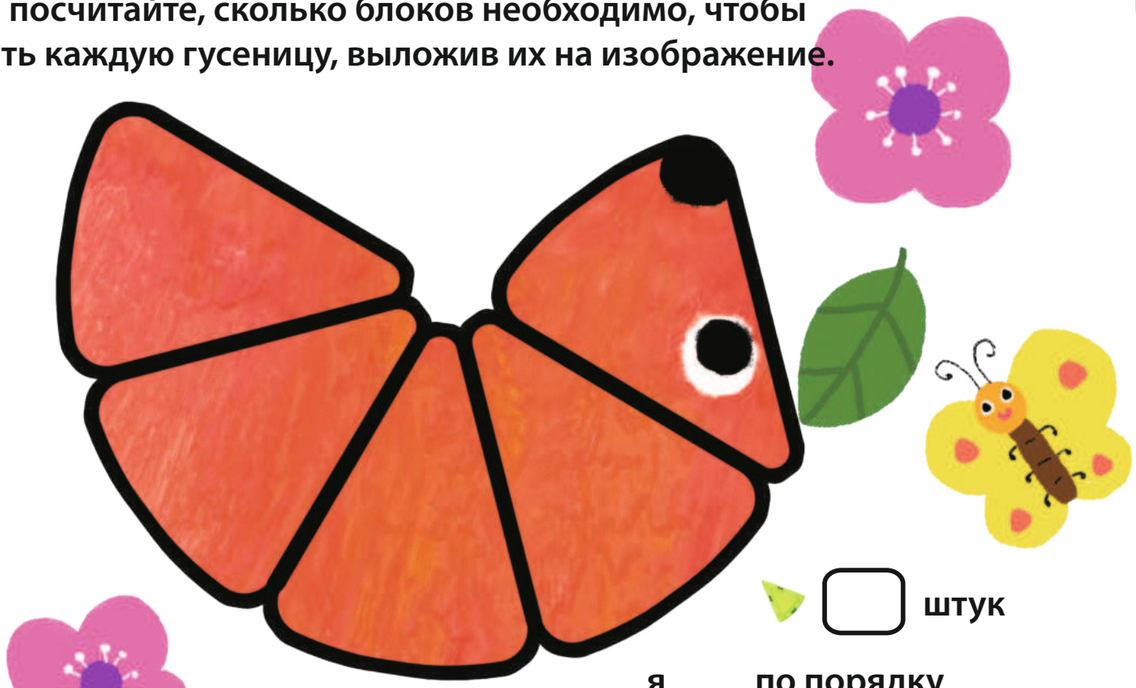

У гусеницы есть братья и сестры, они изображены ниже. Угадай, кто самый маленький, а кто самый большой из четырех. А если расположить их по порядку, где самый маленький - 4? Затем посчитайте, сколько блоков необходимо, чтобы собрать каждую гусеницу, выложив их на изображение.

штук

я ____ по порядку

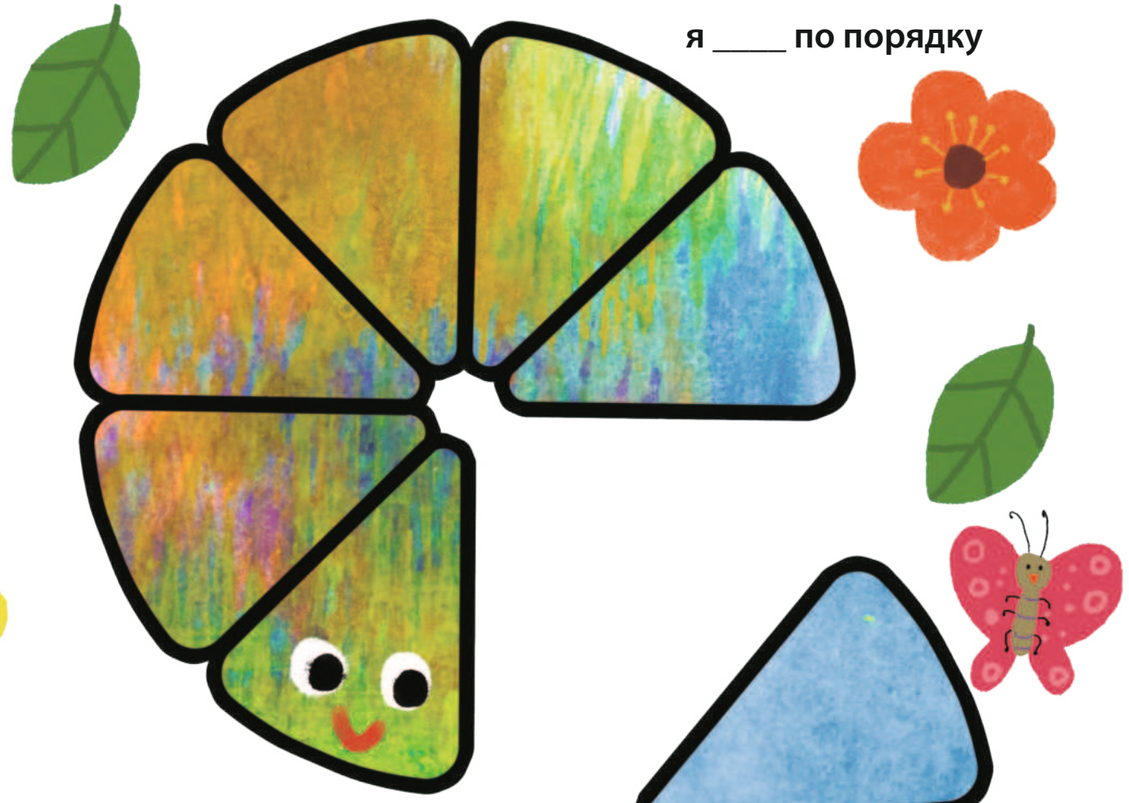

штук

я ____ по порядку

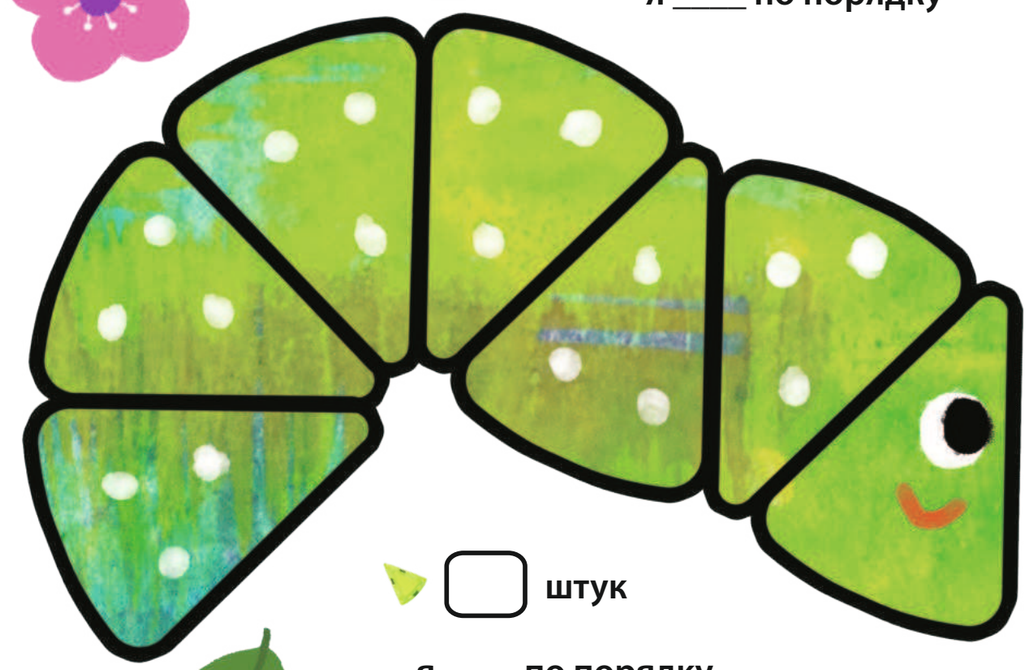

штук

я ____ по порядку

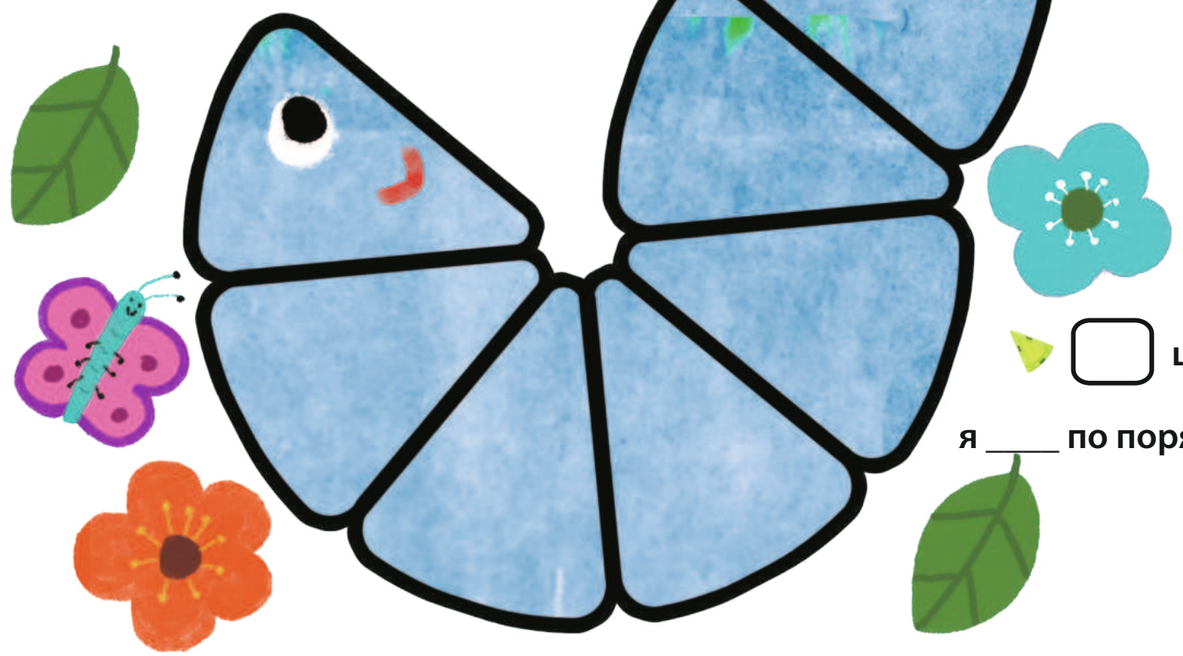

штук

я ____ по порядку

ПОЕЗД В НЕБЕ

Отправляйтесь в космическое путешествие на забавном поезде, летящем в небе.

Поместите такой блок 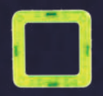 **в первое купе поезда.**

Поместите такой блок 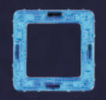 **в третье купе поезда.**

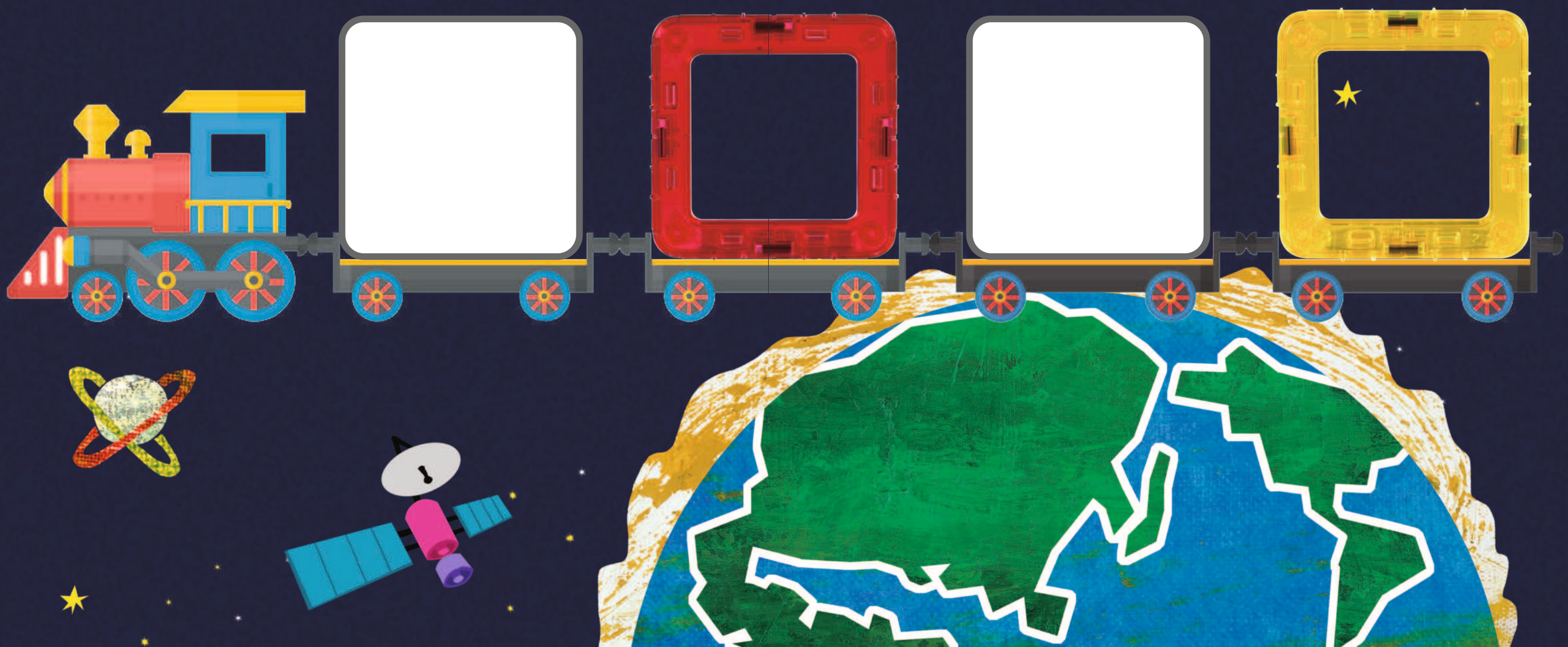

- **В каком купе едет красный блок?**
- **В каком купе едет желтый блок?**

ОБЕЗЬЯНА И БАНАН

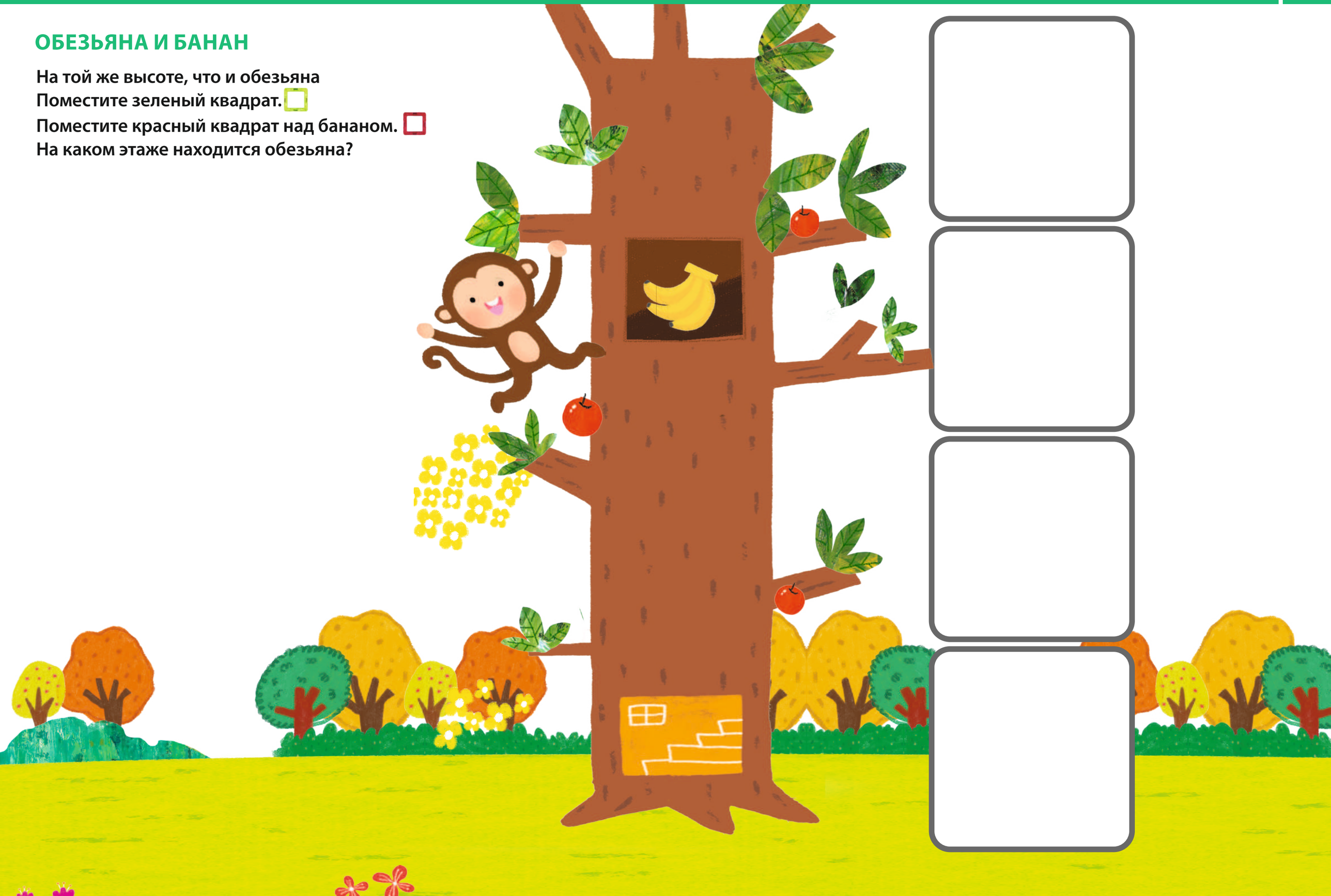

На той же высоте, что и обезьяна
Поместите зеленый квадрат.
Поместите красный квадрат над бананом.
На каком этаже находится обезьяна?

МОРСКИЕ ЖИТЕЛИ

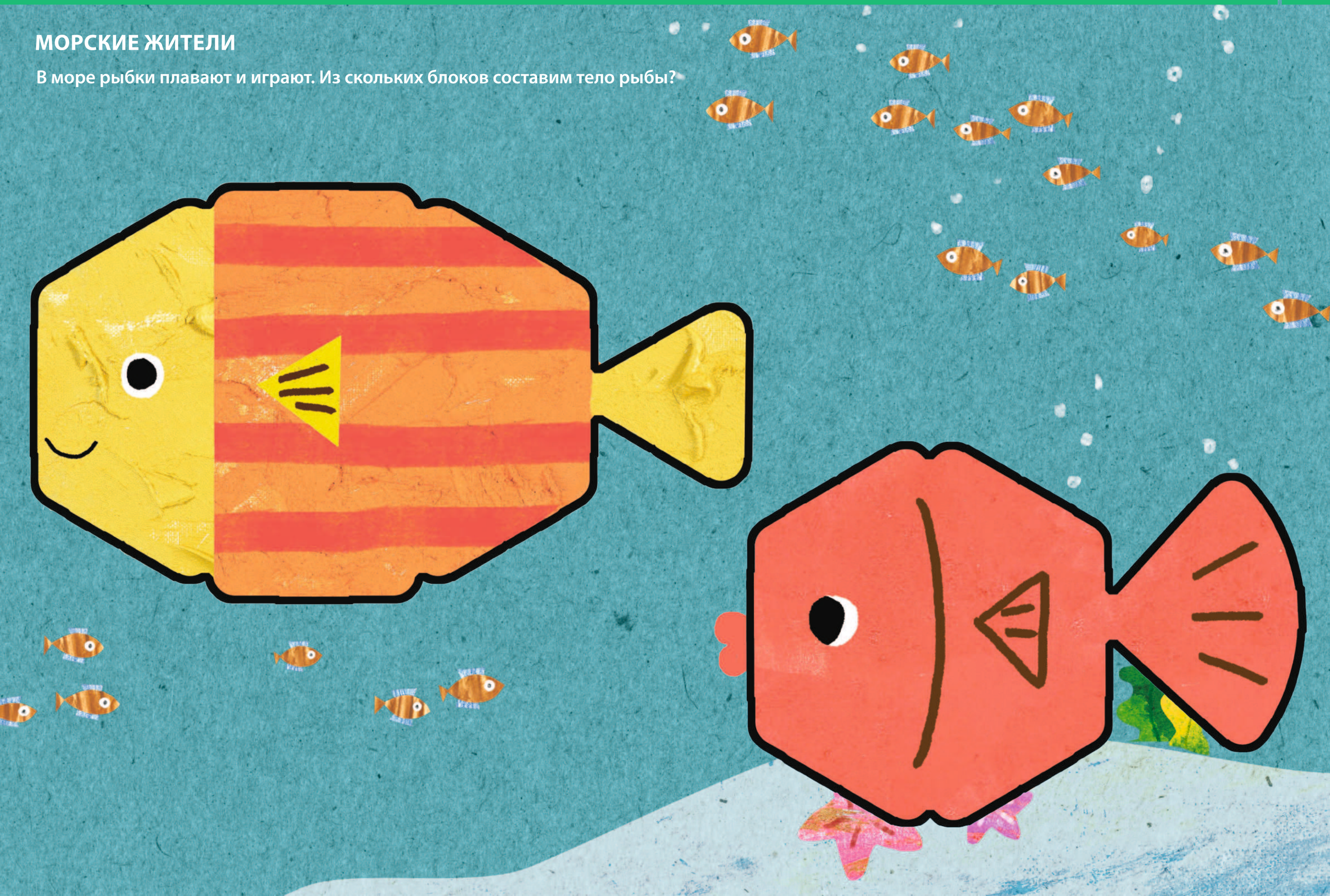

В море рыбки плавают и играют. Из скольких блоков составим тело рыбы?

УГАДАЙ КОЛИЧЕСТВО ЛОМТИКОВ ЛИМОНА

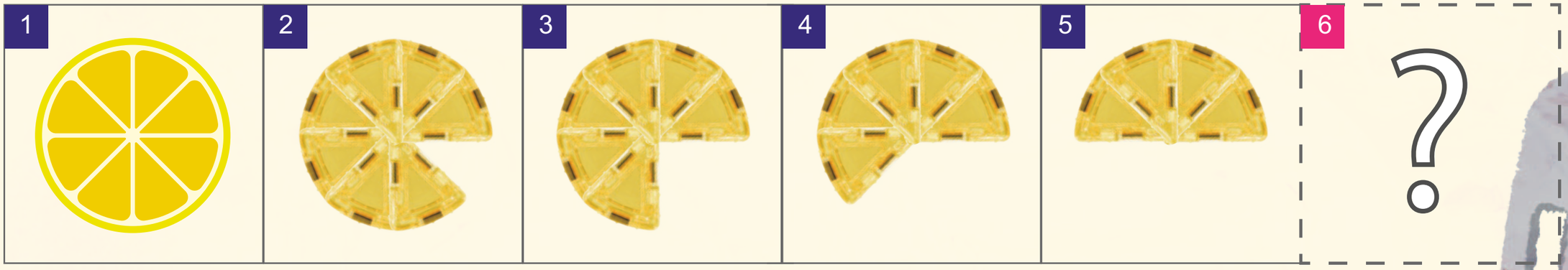

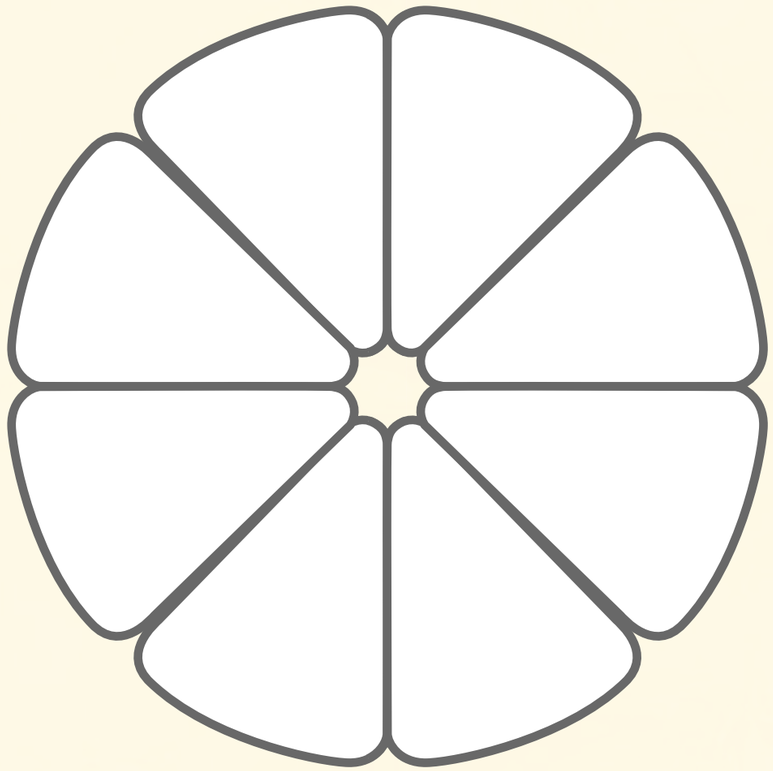

Глядя на изображение с блоками, определите сколько деталей должно быть в последнем шестом квадрате?
Расставьте блоки по количеству ломтиков лимона в 6 ячейке.

УГАДАЙ ЧИСЛО

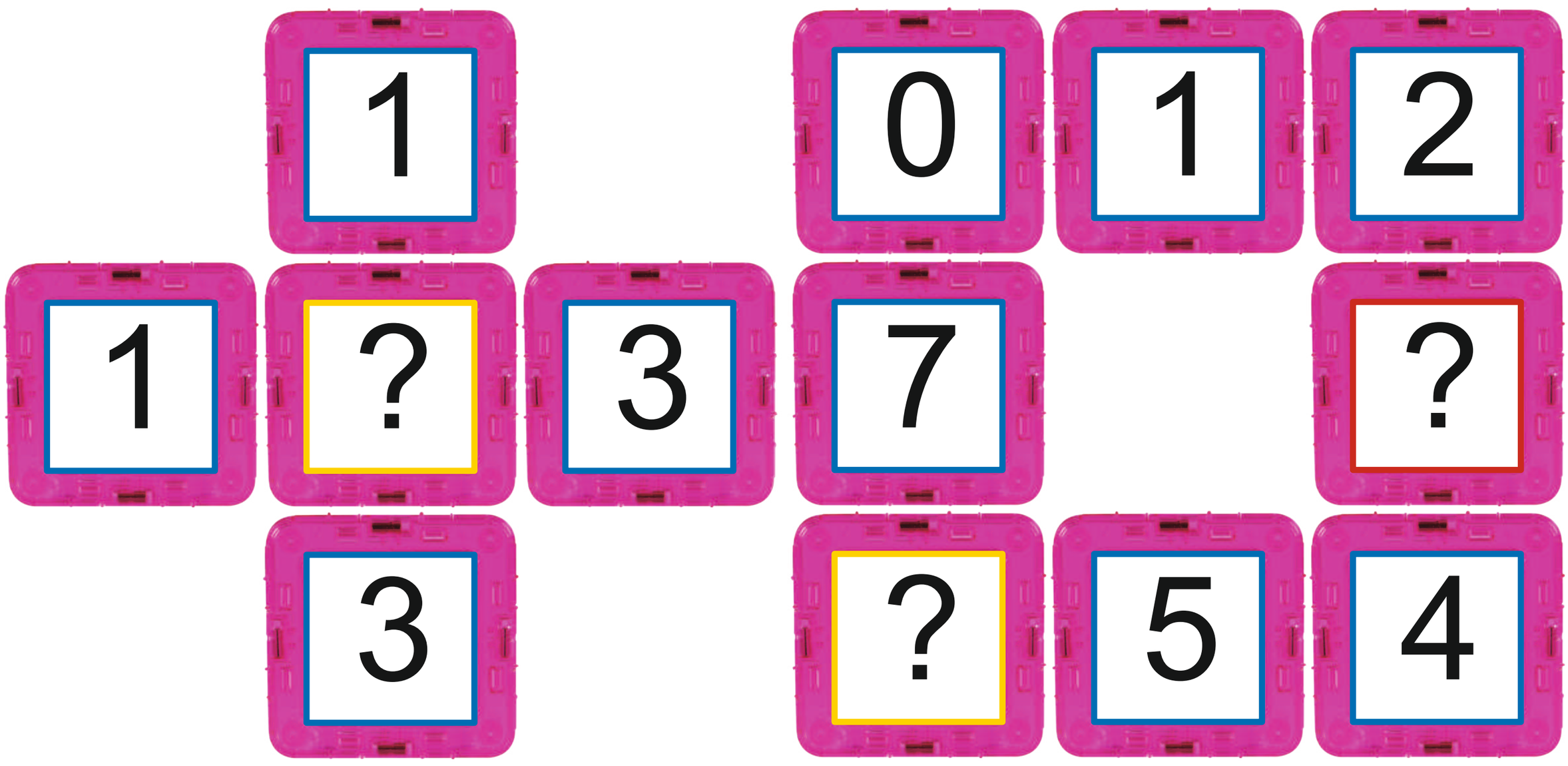

Глядя на расположение чисел в квадратах ниже, угадай число, которое находится в блоке со знаком «?»

УГАДАЙ ЛЕПЕСТОК

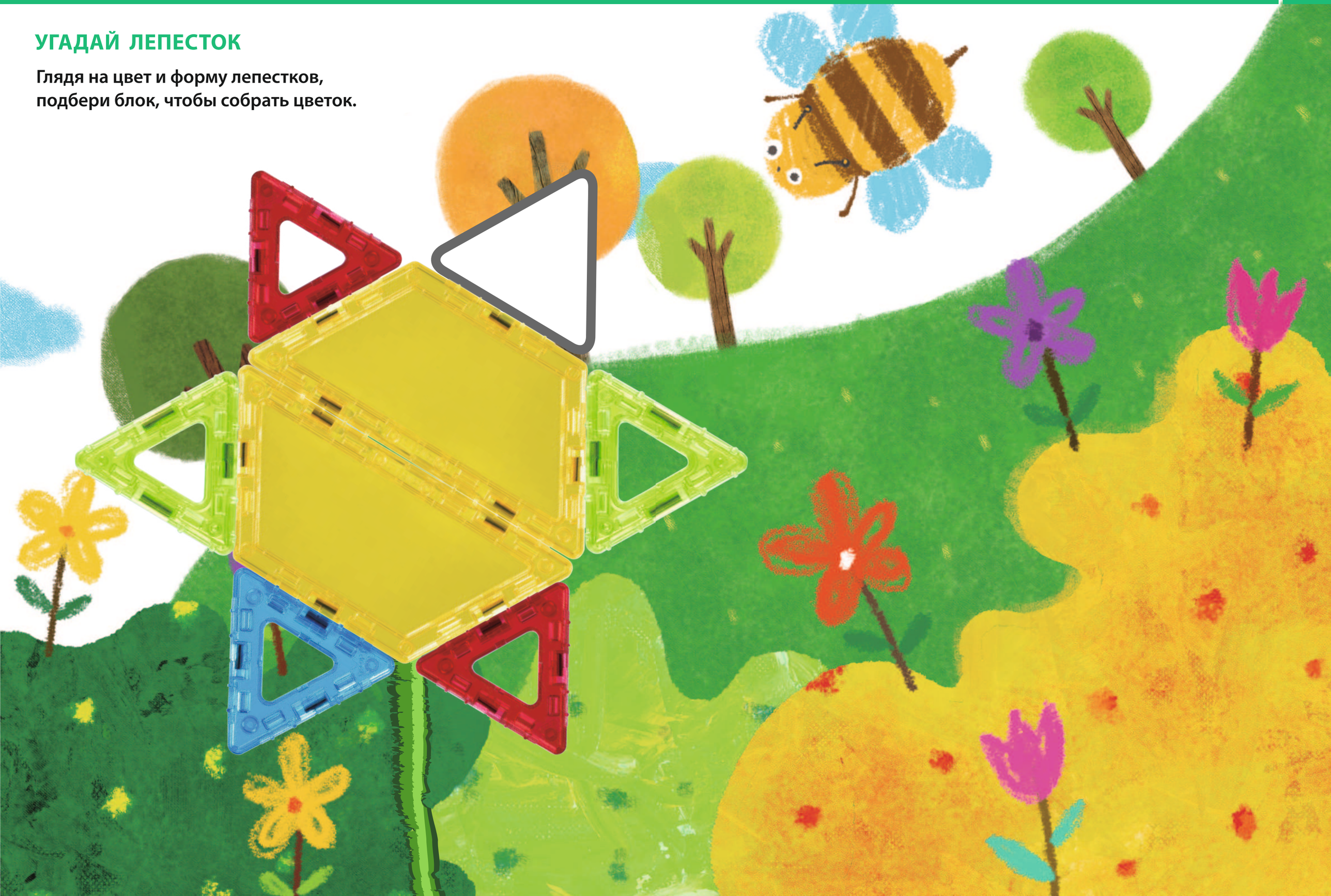

Глядя на цвет и форму лепестков, подбери блок, чтобы собрать цветок.

1 КТО ЗДЕСЬ САМЫЙ ДЛИННЫЙ?

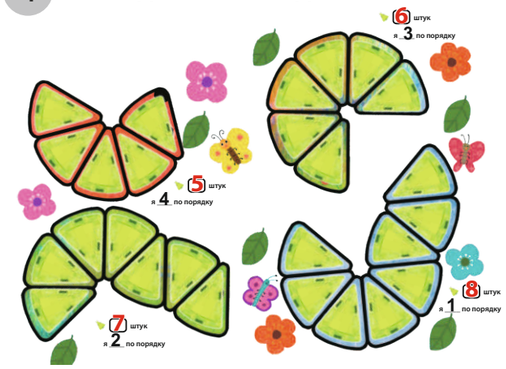

2 ПОЕЗД В НЕБЕ

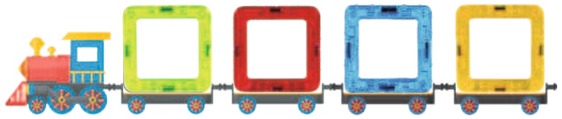

- В каком купе едет красный блок? **2**
- В каком купе едет желтый блок? **4**

3 ОБЕЗЬЯНА И БАНАН

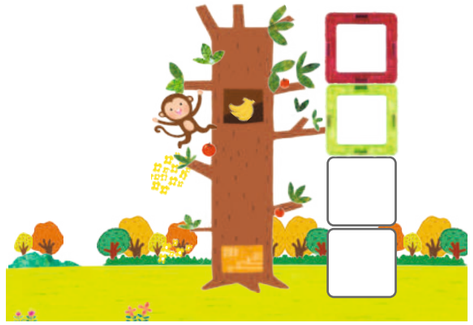

4 МОРСКИЕ ЖИТЕЛИ

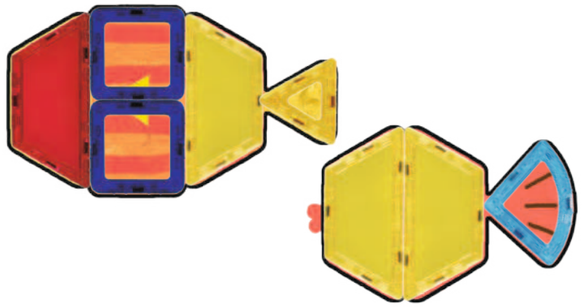

5 УГАДАЙ КОЛИЧЕСТВО ЛОМТИКОВ ЛИМОНА

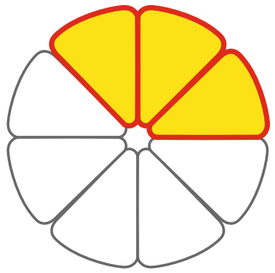

6 УГАДАЙ ЧИСЛО

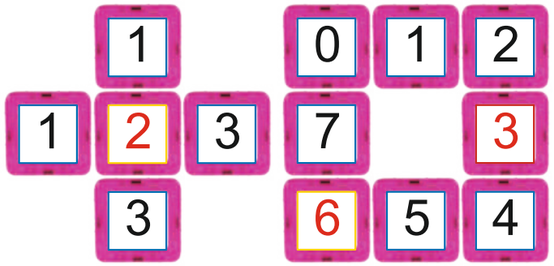

7 УГАДАЙ ЛЕПЕСТОК

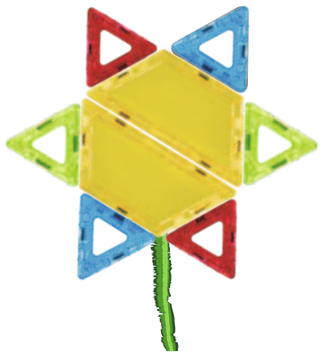

КОМПОНЕНТЫ

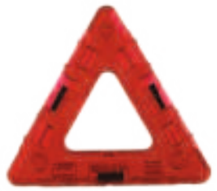

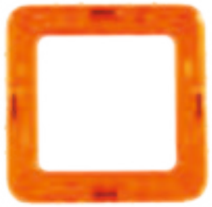

ТРЕУГОЛЬНИК

X1

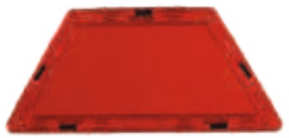

КВАДРАТ

X8

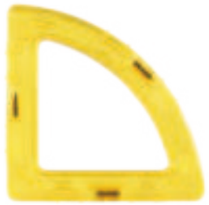

ТРАПЕЦИЯ

X4

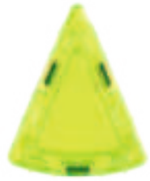

СЕКТОР

X1

МИНИ СЕКТОР

X8

ПРОТОСФЕРА
развивающая образовательная среда
protosfera.ru
протосфера.рф
info@protosfera.ru

общество с ограниченной ответственностью
«ОБРАЗОВАТЕЛЬНАЯ ИГРУШКА»
magcoding.ru
zakaz@magcoding.ru